Find tallet

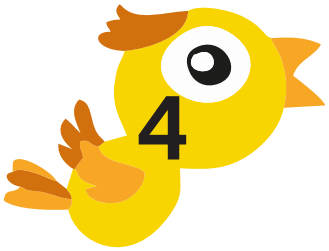

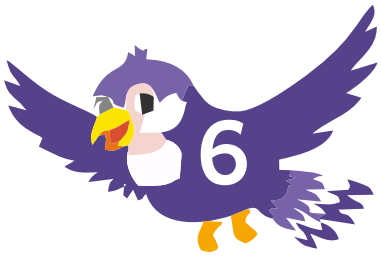

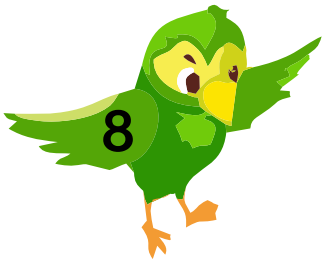

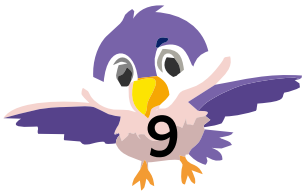

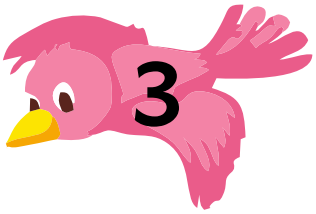

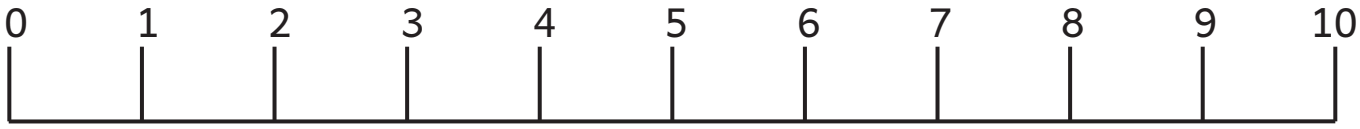

Træk en linie fra figuren med tallet til tallinien.

©legoglektie.dk

Find tallet

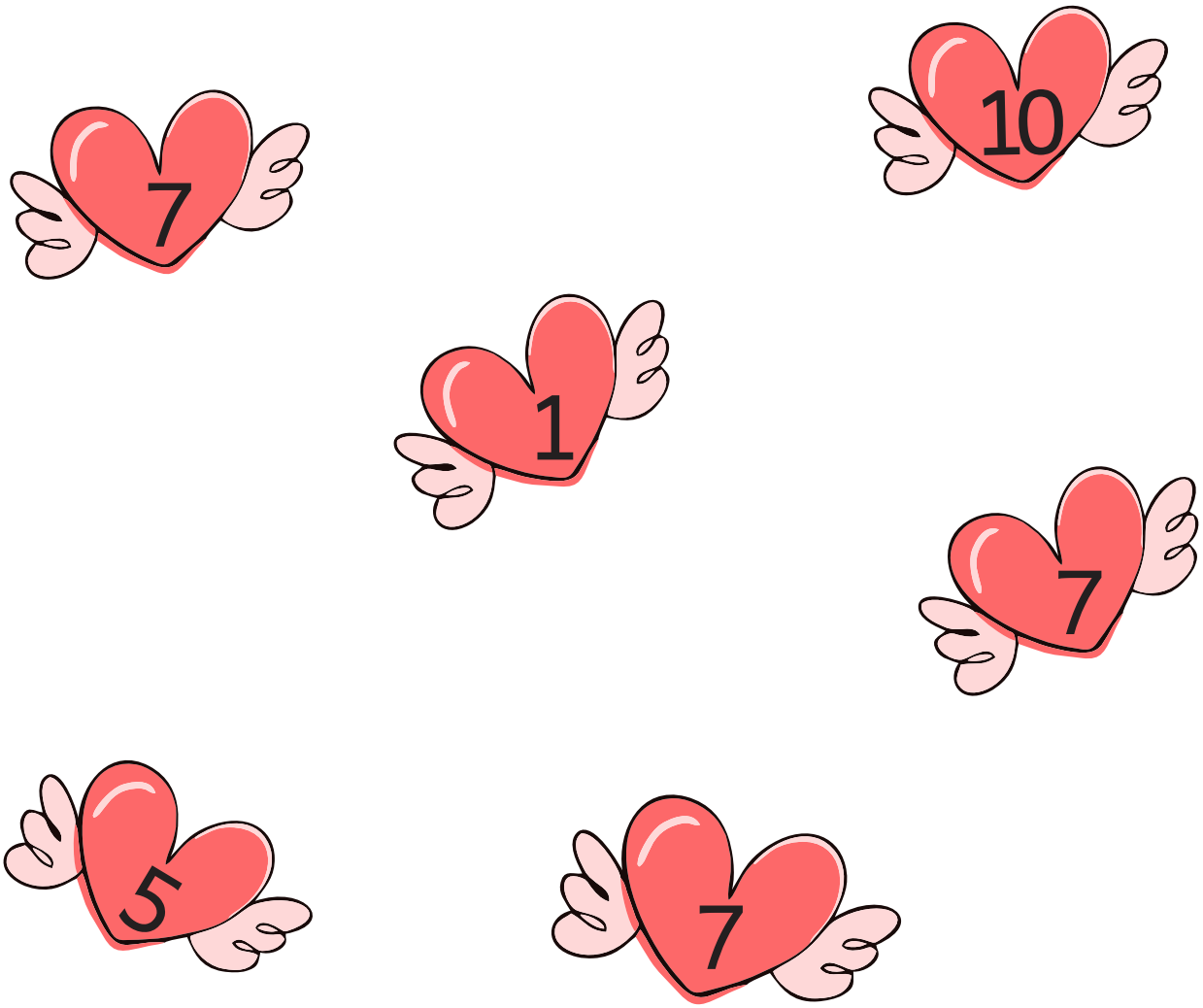

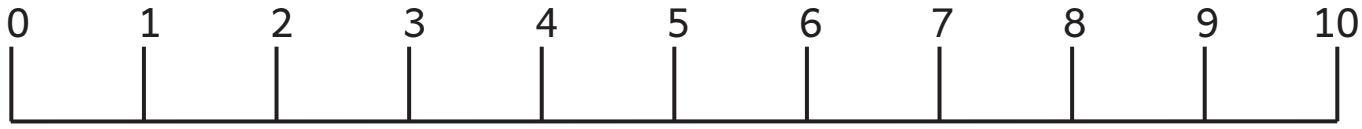

Træk en linie fra figuren med tallet til tallinien.

©legoglektie.dk

Find tallet

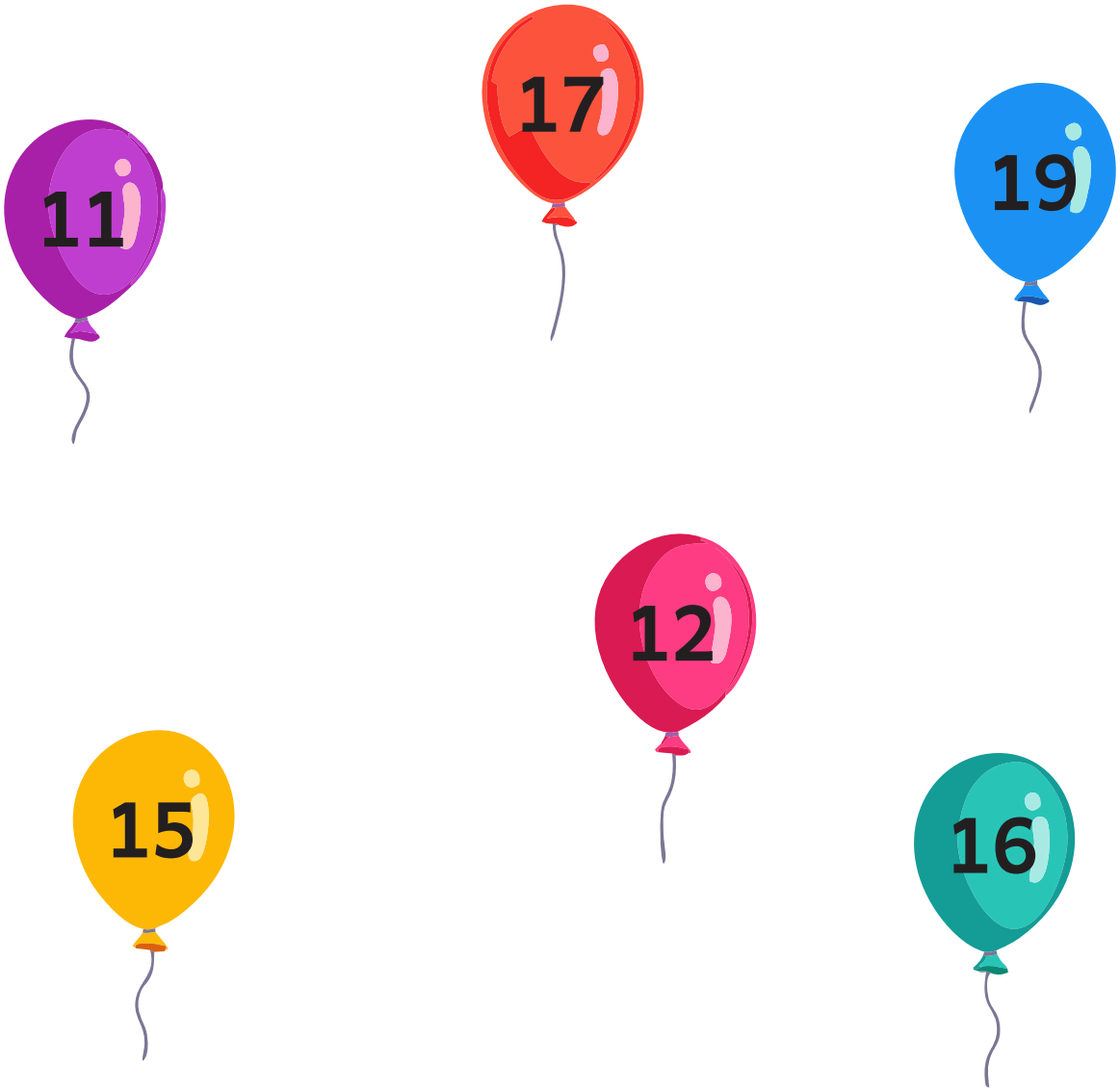

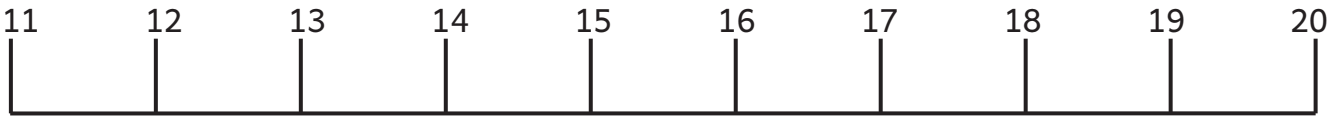

Træk en linie fra figuren med tallet til tallinien.

©legoglektie.dk

Find tallet

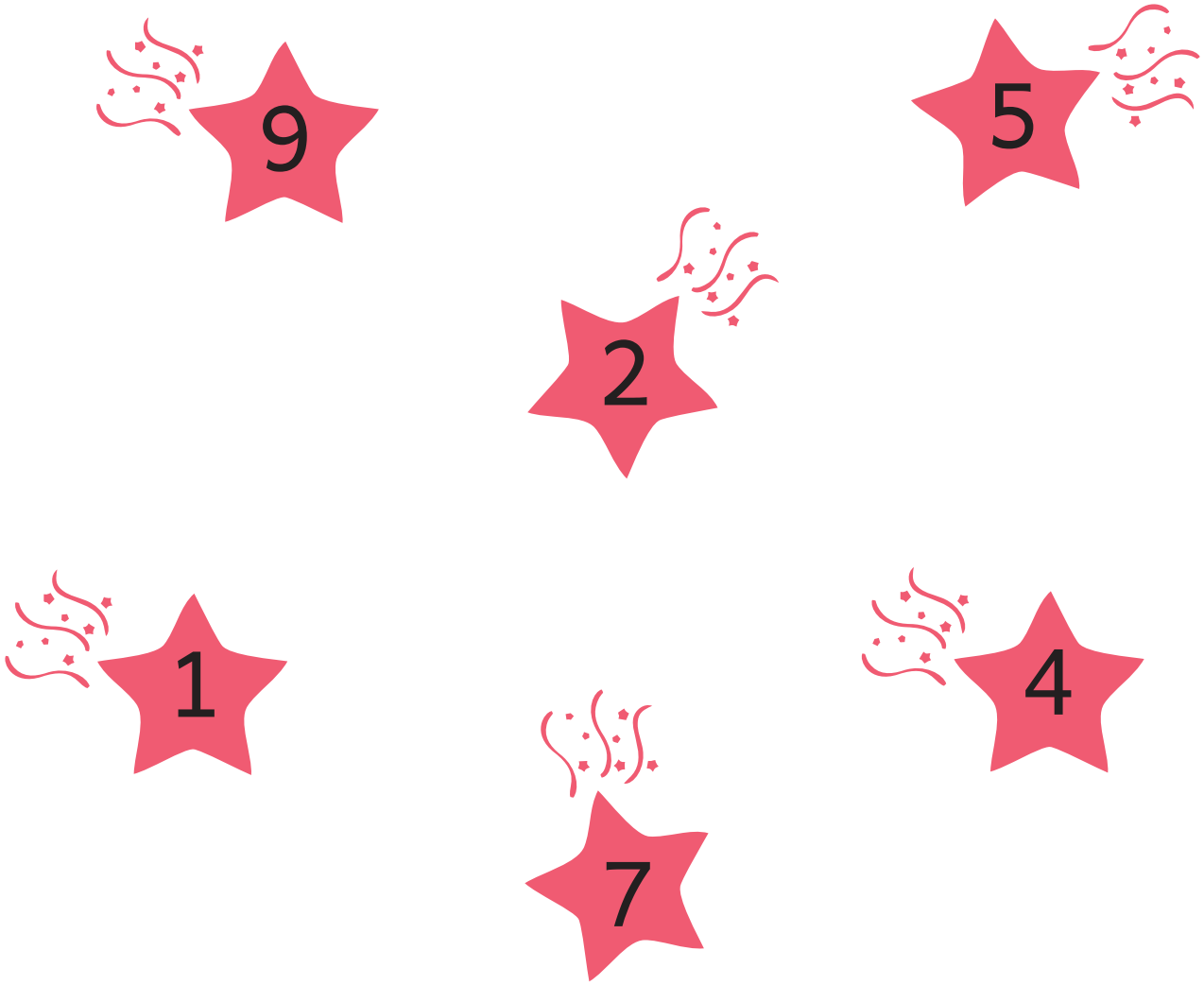

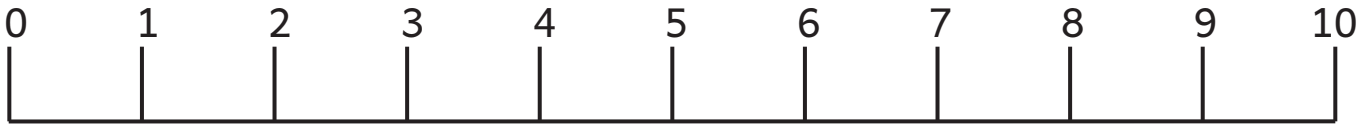

Træk en linie fra figuren med tallet til tallinien.

©legoglektie.dk

Find tallet

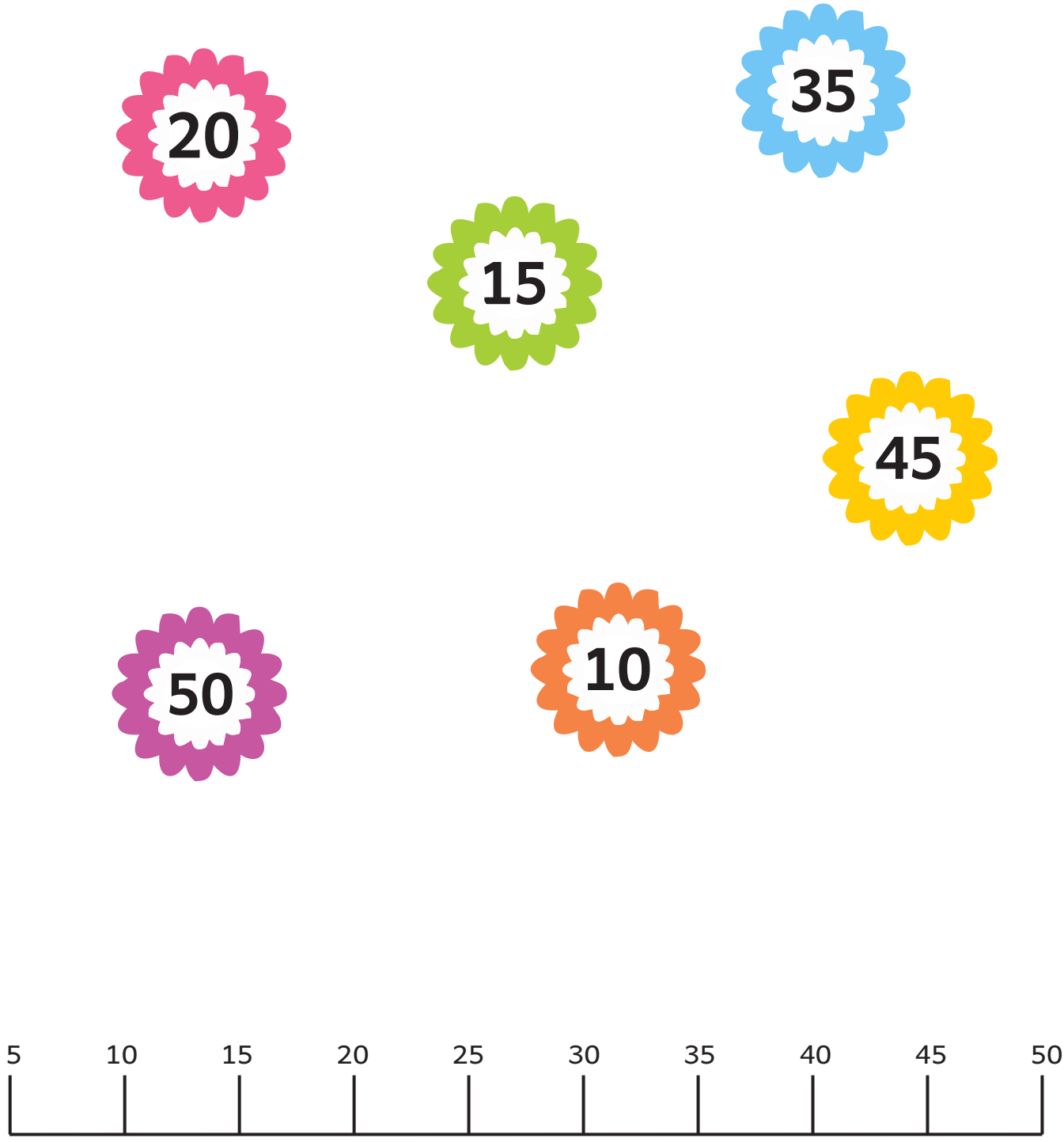

Træk en linie fra figuren med tallet til tallinien.

©legoglektie.dk

Find tallet

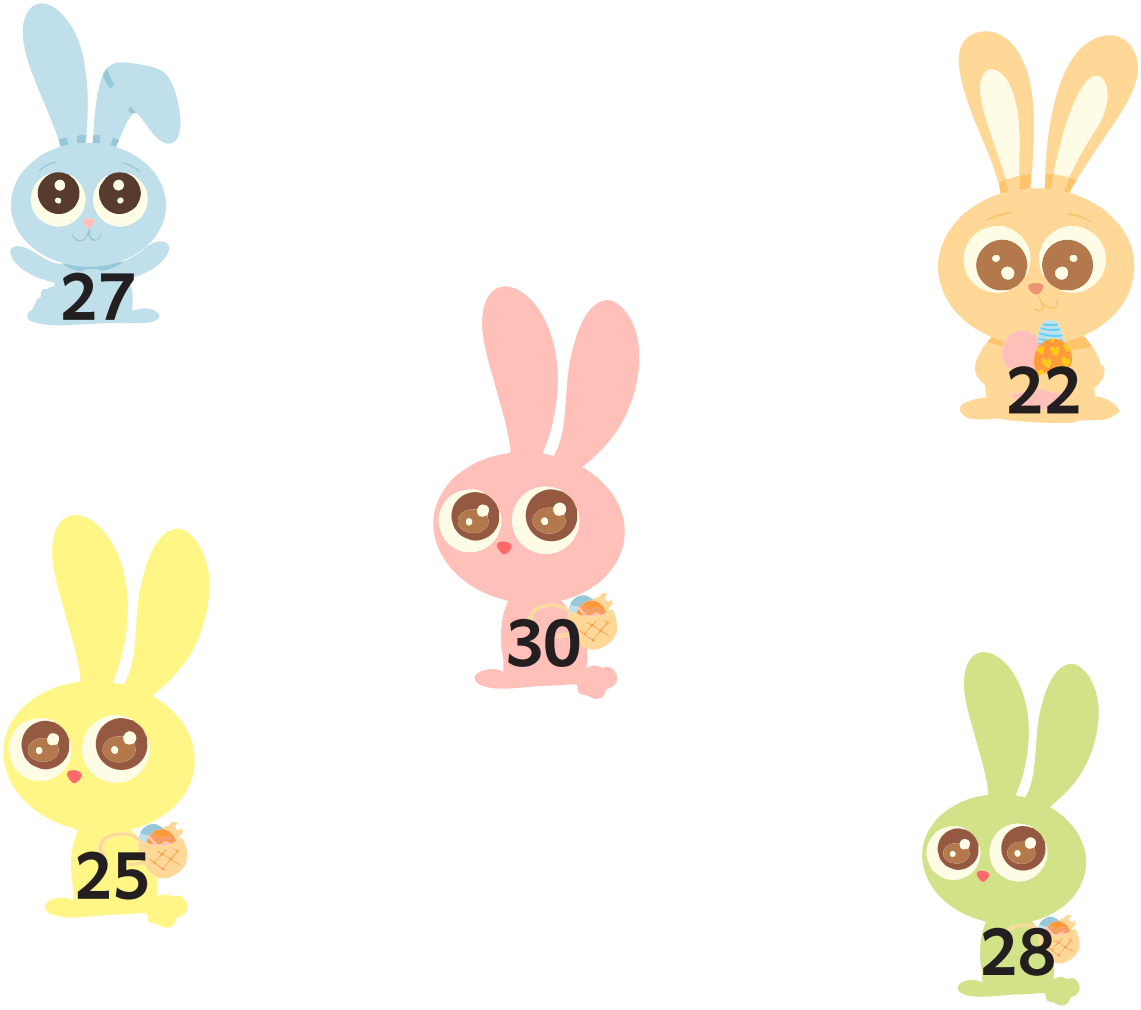

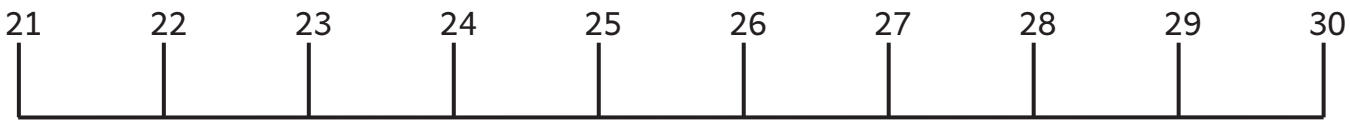

Træk en linie fra figuren med tallet til tallinien.

©legoglektie.dk

Find tallet

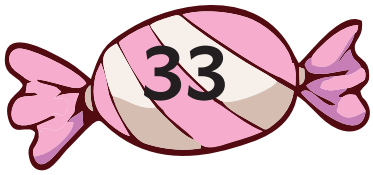

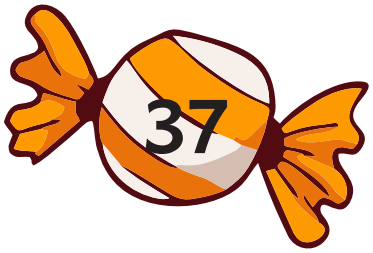

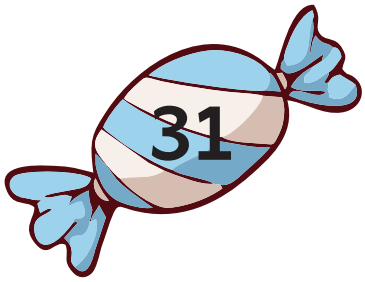

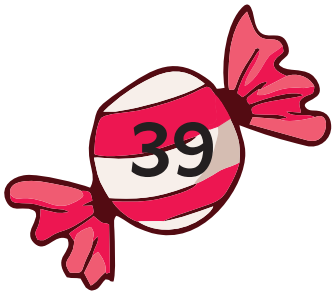

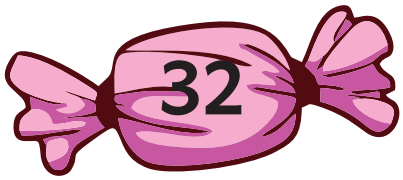

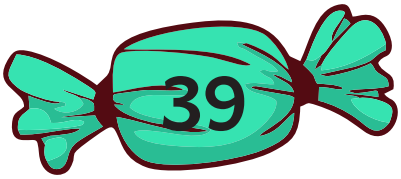

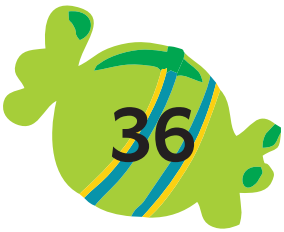

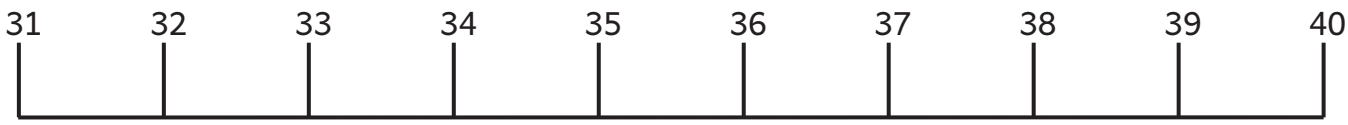

Træk en linie fra figuren med tallet til tallinien.

©legoglektie.dk

Find tallet

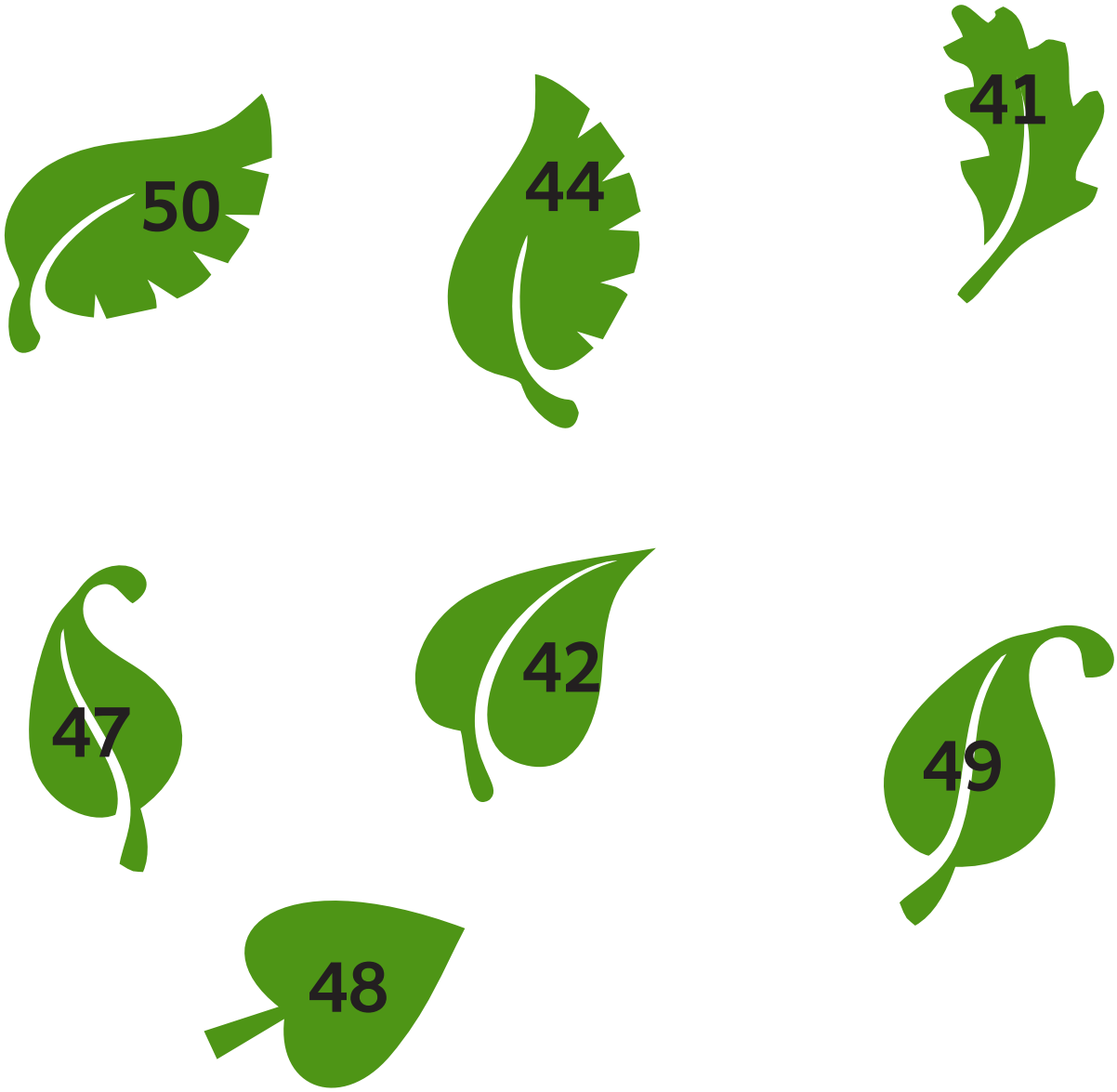

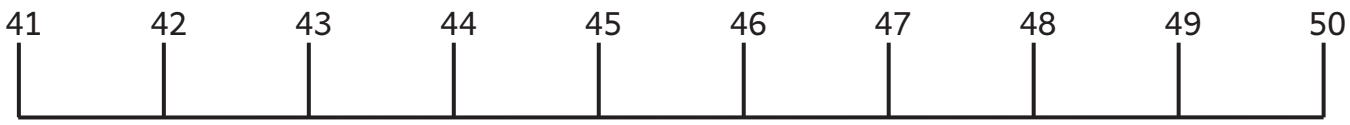

Træk en linie fra figuren med tallet til tallinien.

©legoglektie.dk

Find tallet

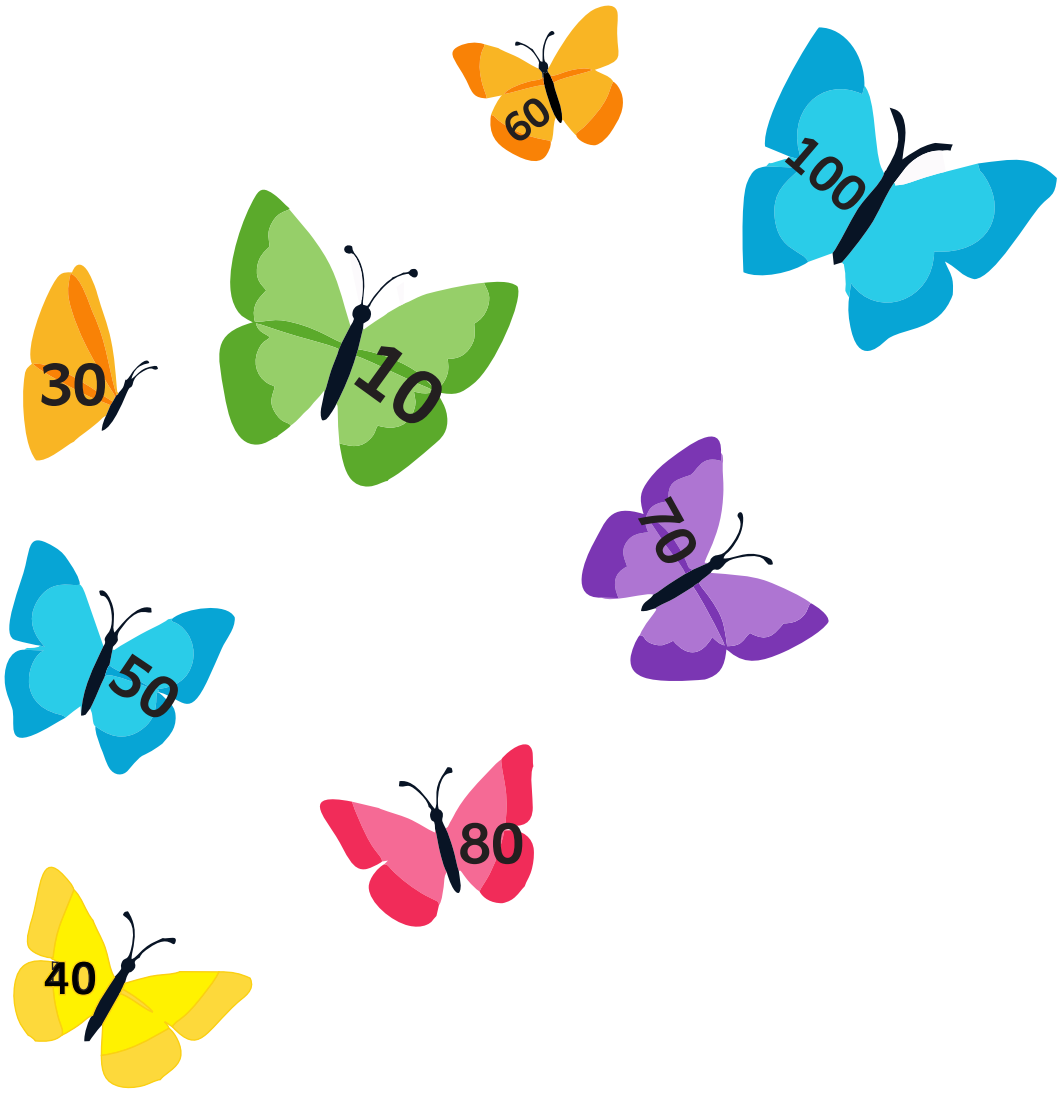

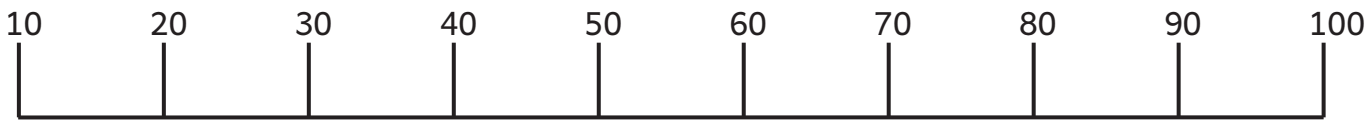

Træk en linie fra figuren med tallet til tallinien.

©legoglektie.dk

Find tallet

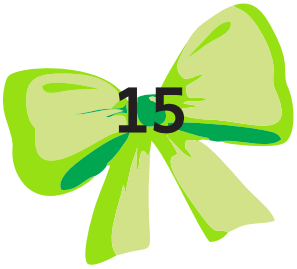

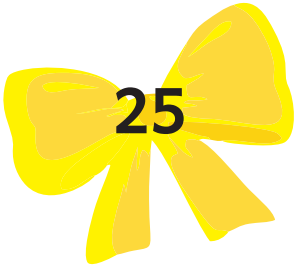

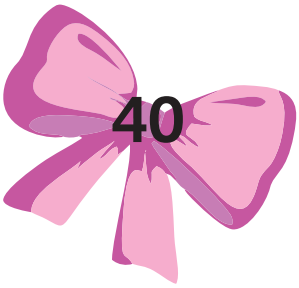

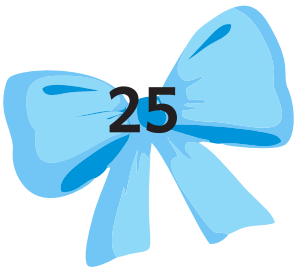

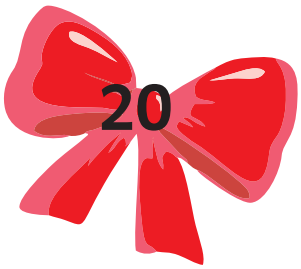

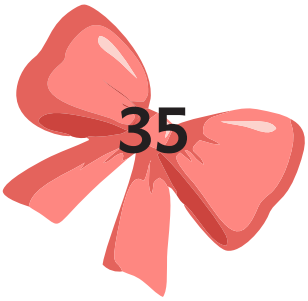

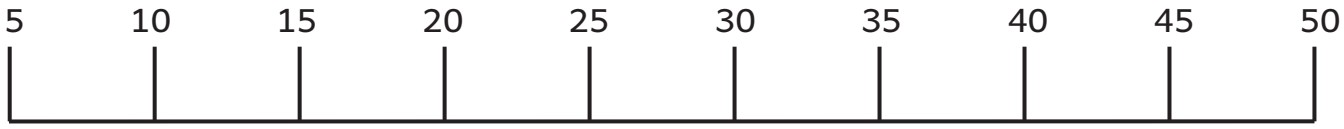

Træk en linie fra figuren med tallet til tallinien.

©legoglektie.dk